Porównywanie :

mniej,

więcej,

tyle samo.

Zastanów się, z którym zbiorem należy połączyć zbiór piłek po lewej stronie, aby ich ilość była TAKA SAMA ?

6

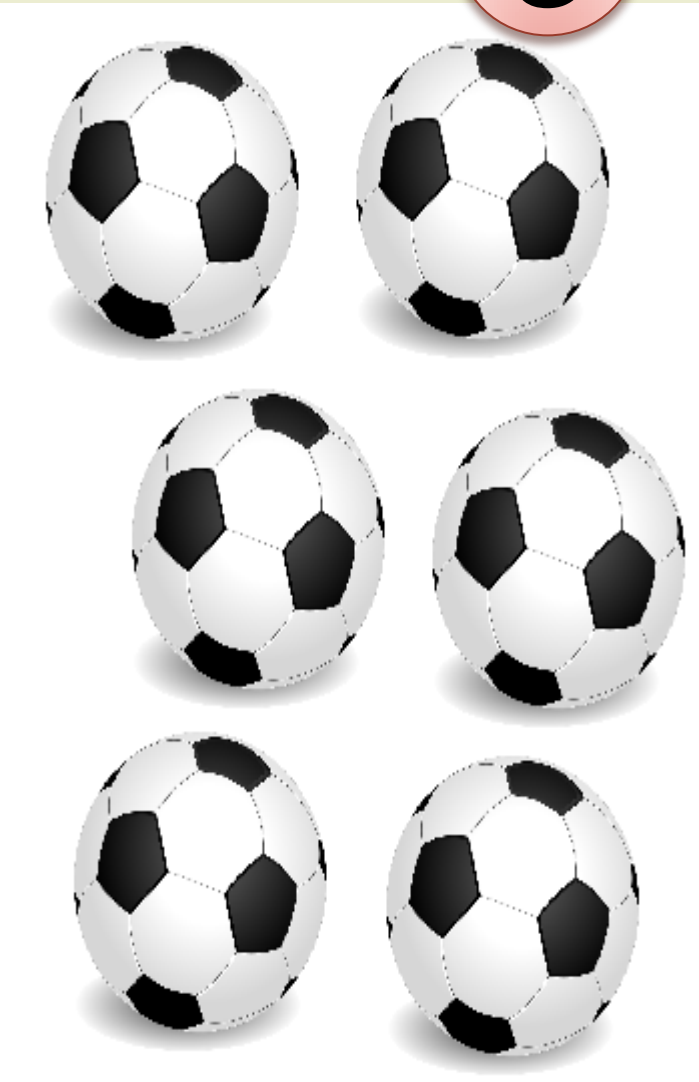

5

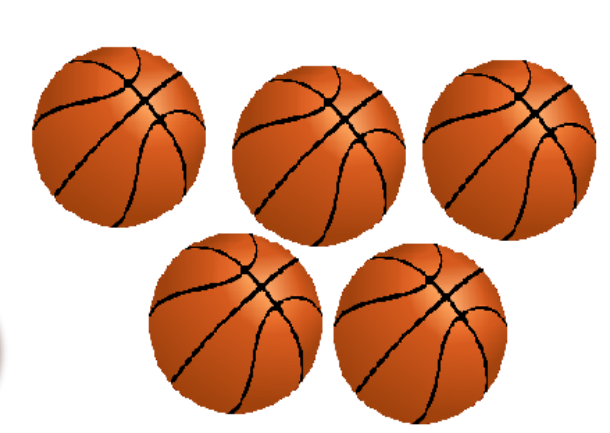

7

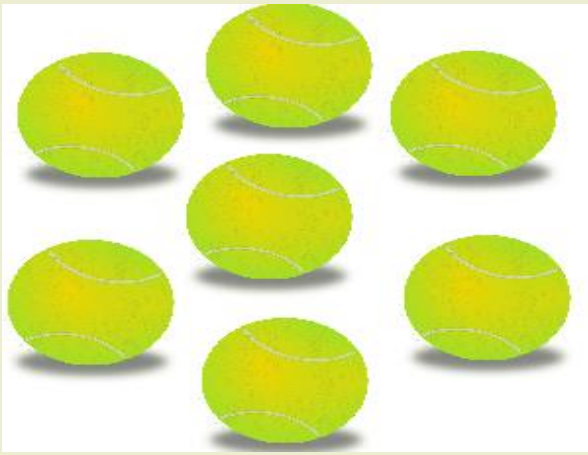

6

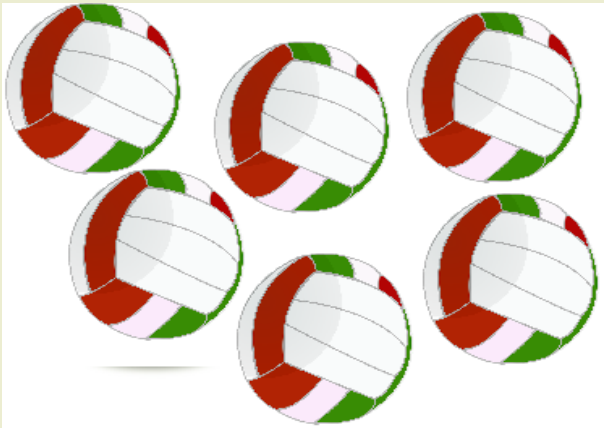

Zastanów się, z którym zbiorem należy połączyć zbiór jabłek po lewej stronie, aby jabłek było WIĘCEJ niż innych owoców?

9

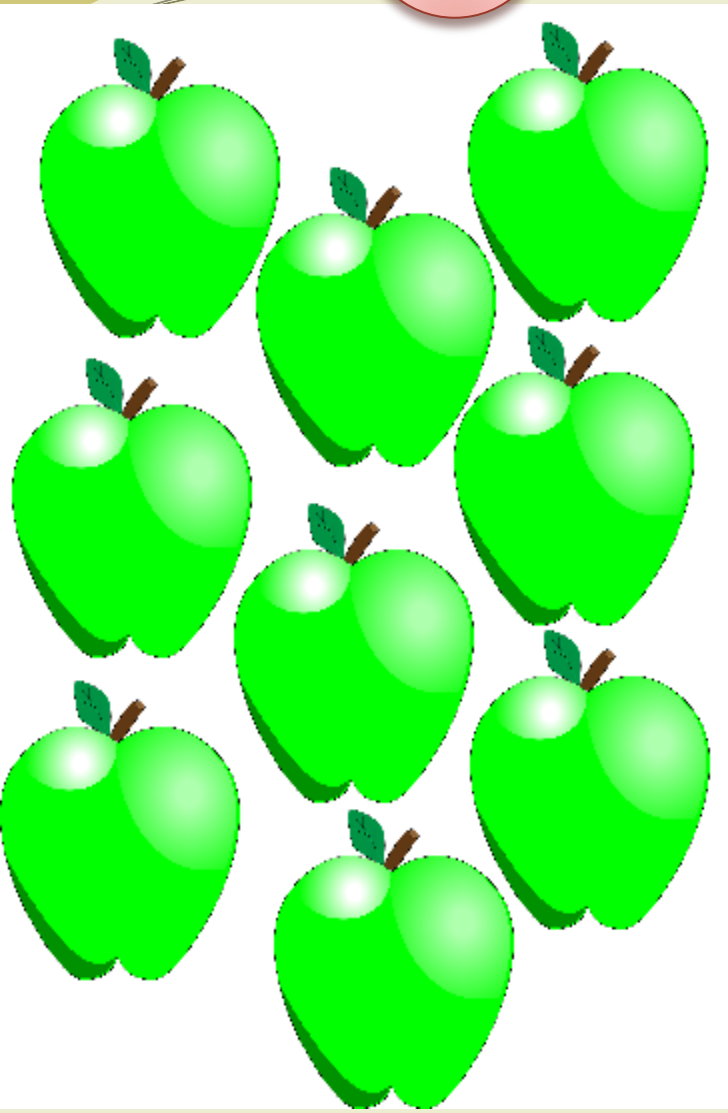

10

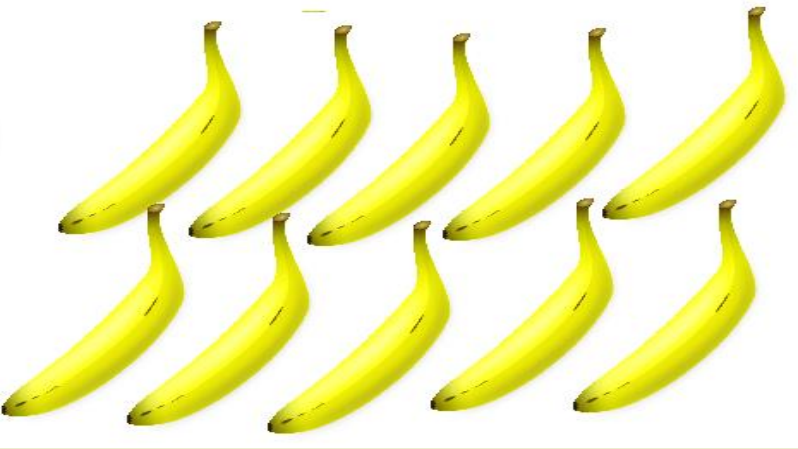

8

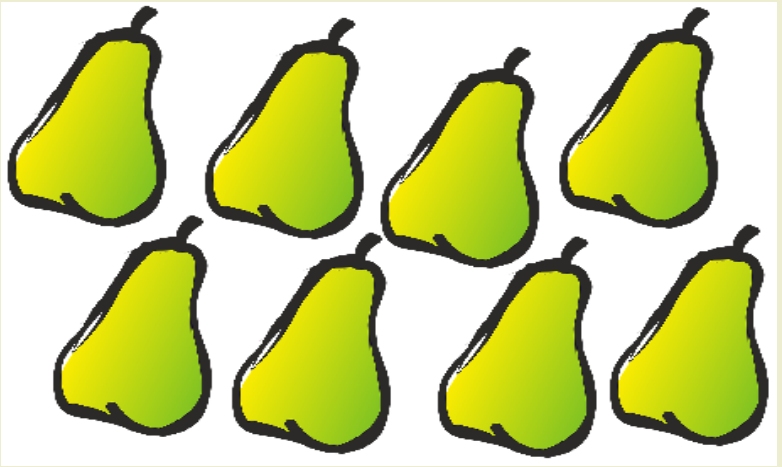

9

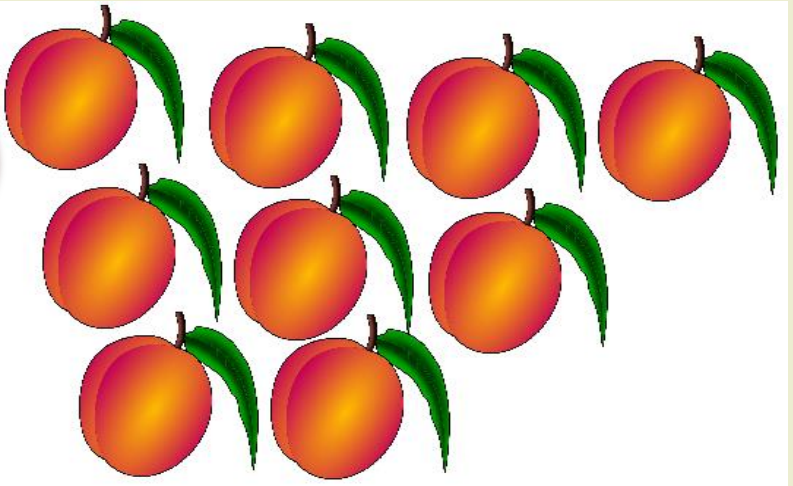

Zastanów się, z którym zbiorem należy połączyć zbiór papryki po lewej stronie, aby papryk było MNIEJ niż innych warzyw?

7

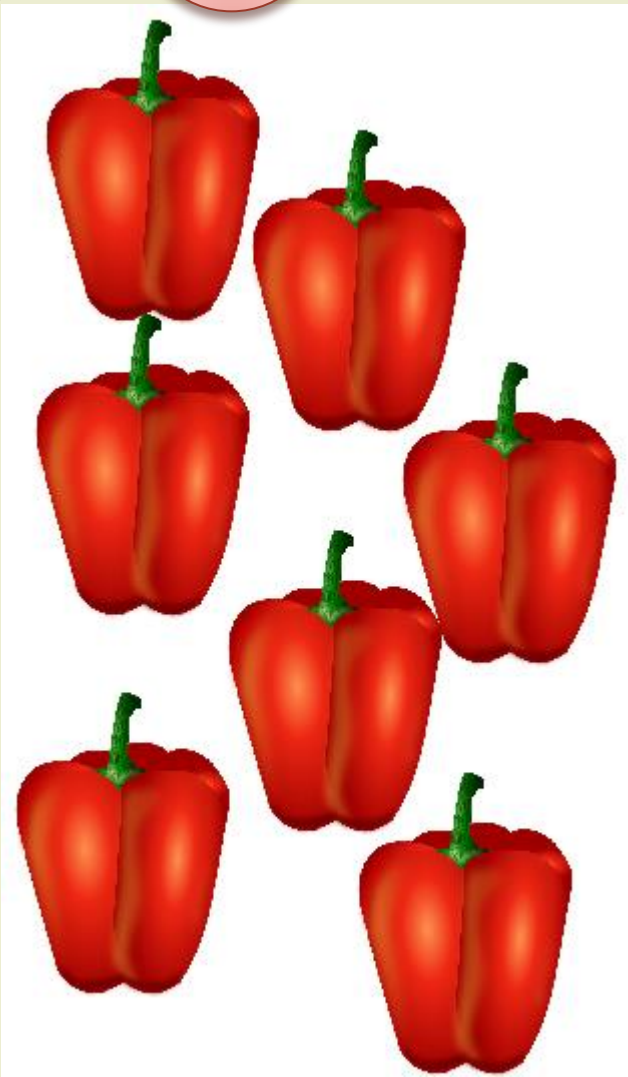

7

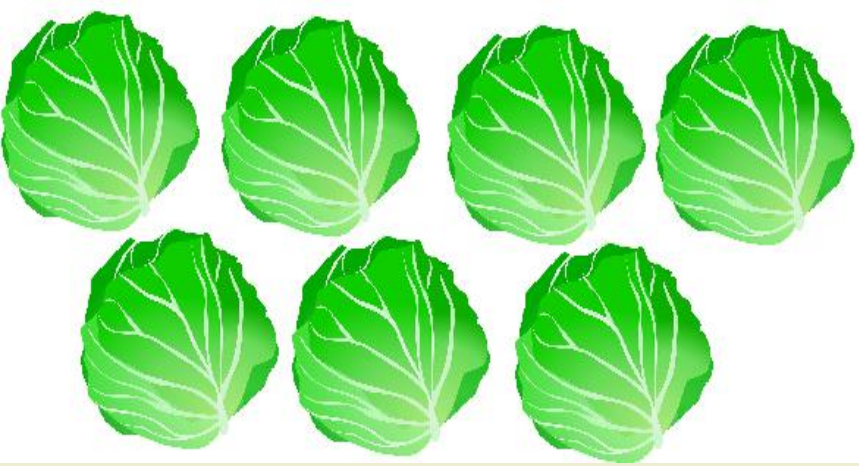

6

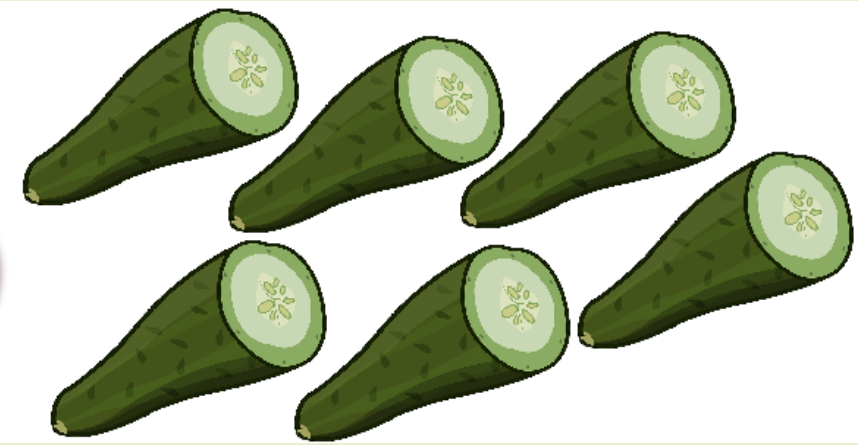

8

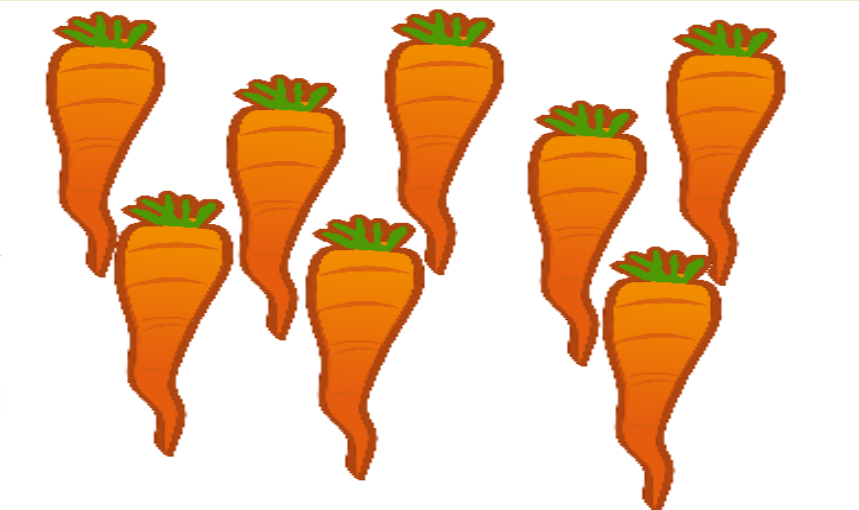